GIOCHI SULLA SCACCHIERA

1

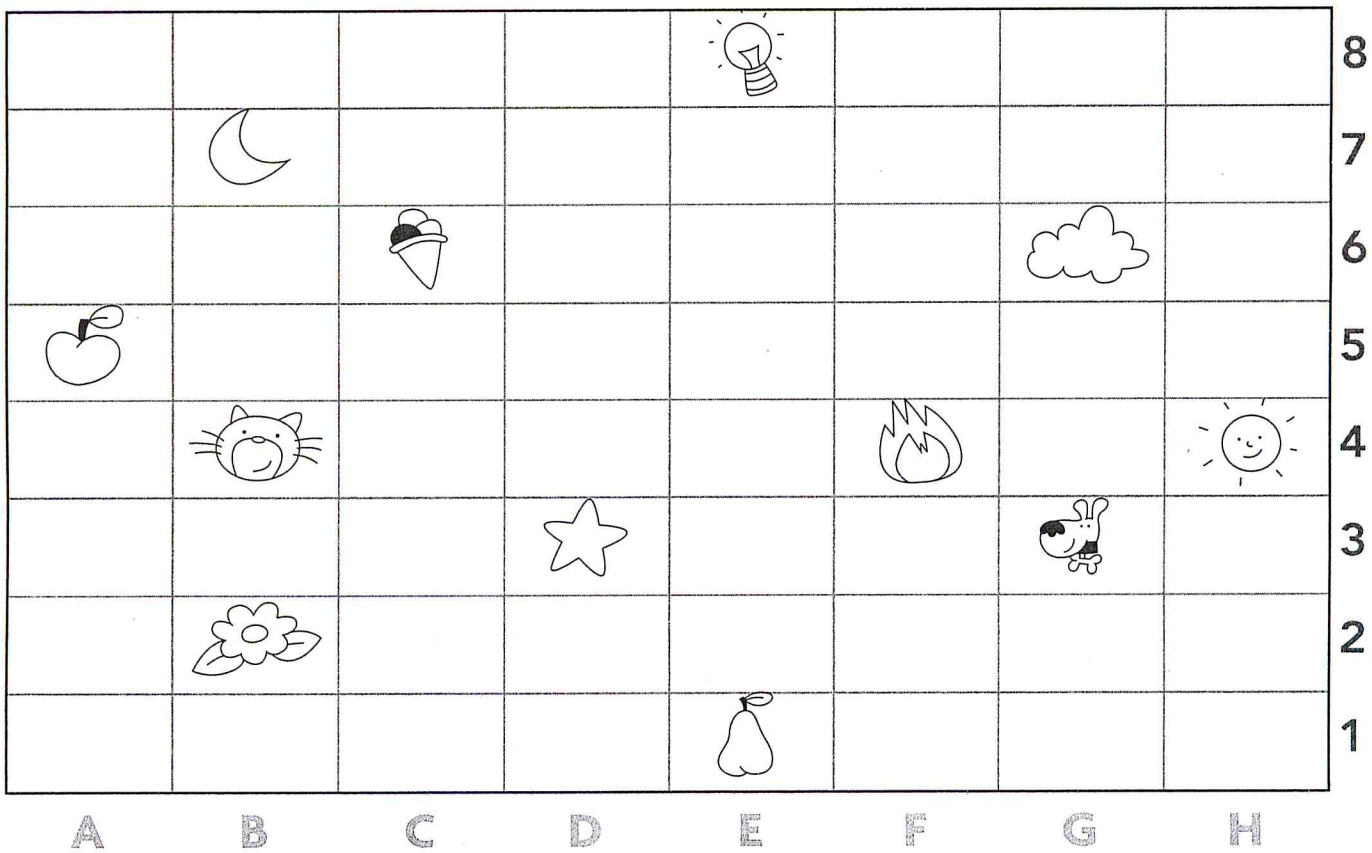

Colora di giallo la colonna **D** e di azzurro la riga **3**:
che cosa c'è all'incrocio? .....

2 Osserva la scacchiera e rispondi.

- Che cosa trovi nella colonna **B**? .....
- Che cosa trovi nella riga **4**? .....
- Che cosa c'è nella casella **E8**? .....
- Che cosa c'è nella casella **G3**? .....
- In quale casella si trova il 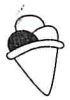 ? .....
- In quale casella si trova il 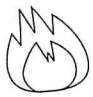 ? .....

OdA Dato un oggetto su una tabella a doppia entrata, indicarne la posizione, utilizzando le coordinate.